【季節】

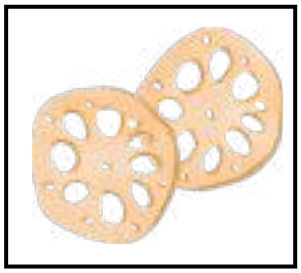
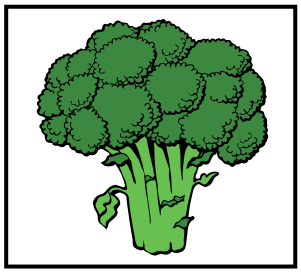
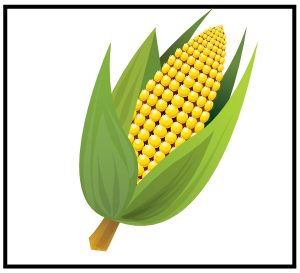
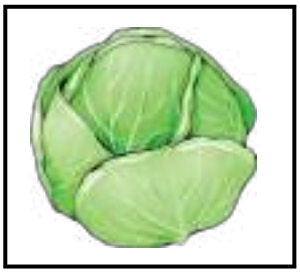

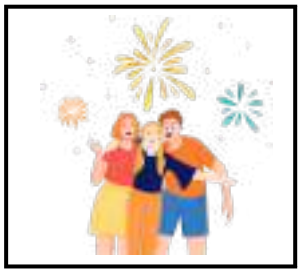
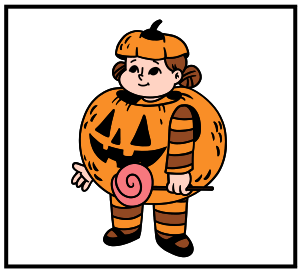
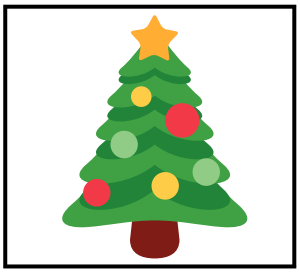
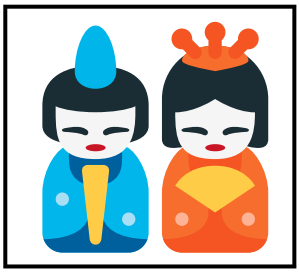

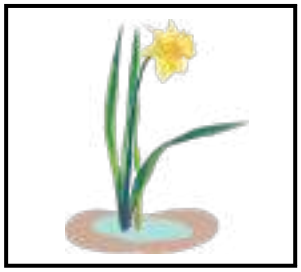
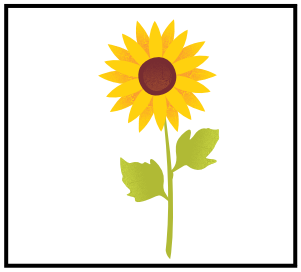
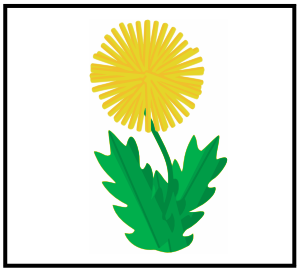
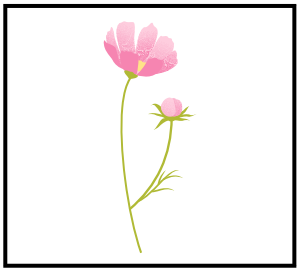

まなびん

【常識１】

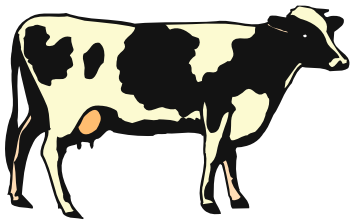	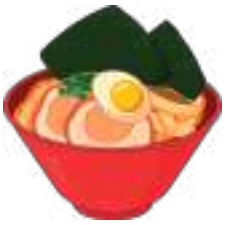 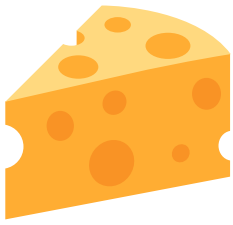 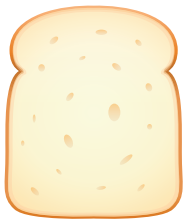
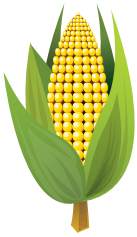	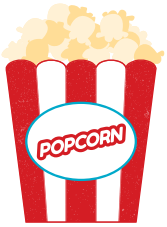 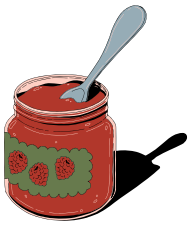 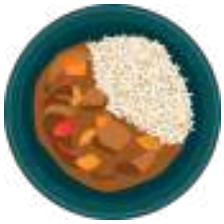
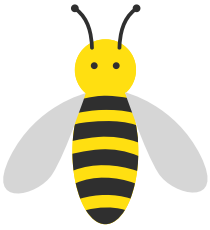	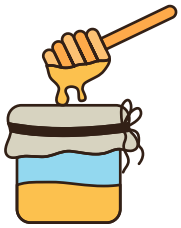 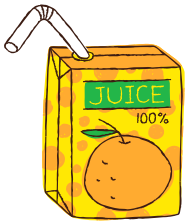 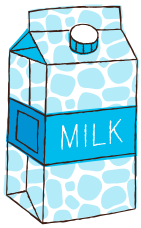
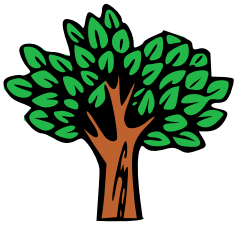	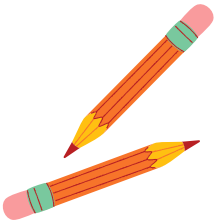 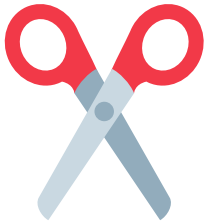 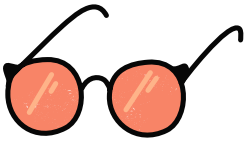

まなびん

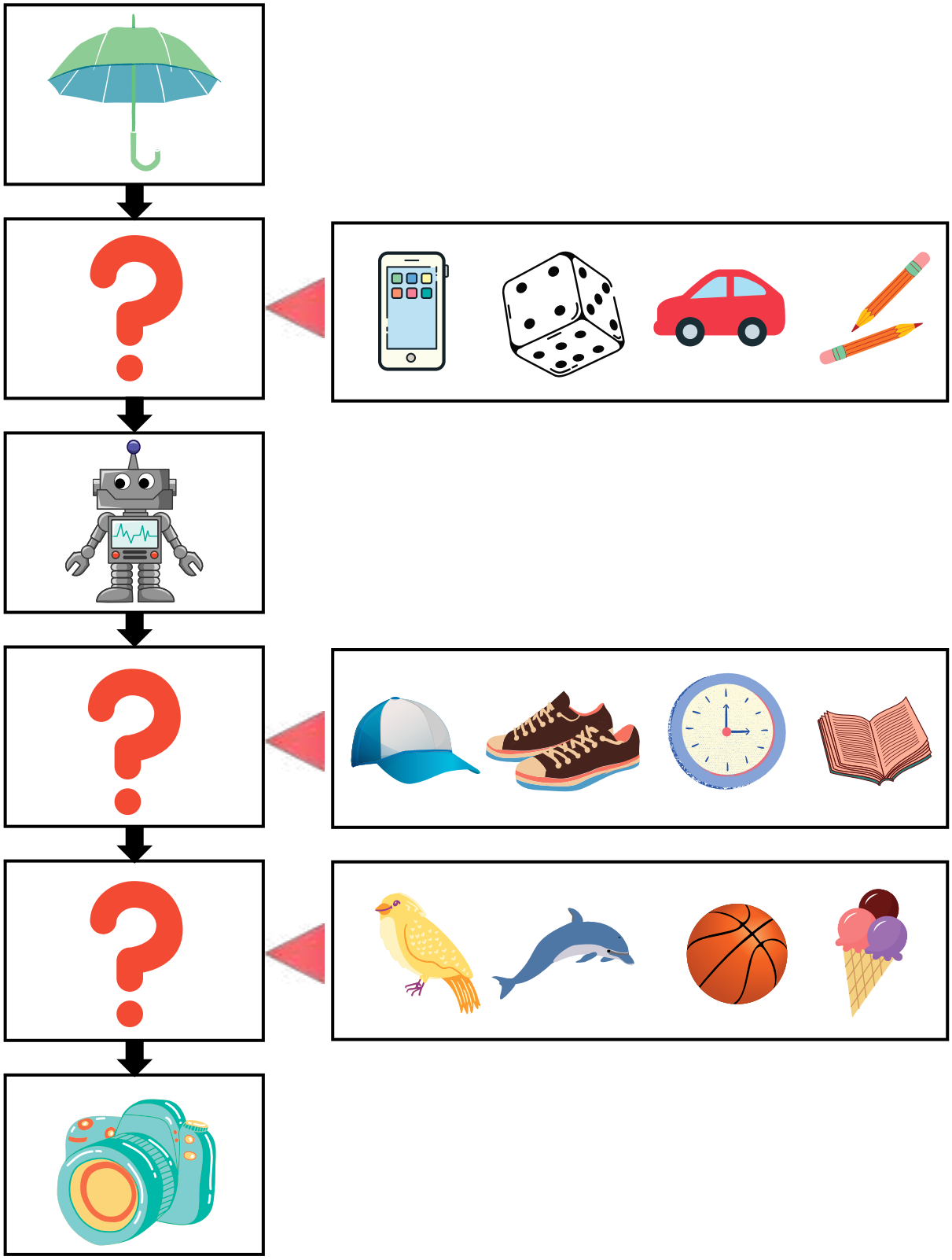

【しりとり】

まなびん

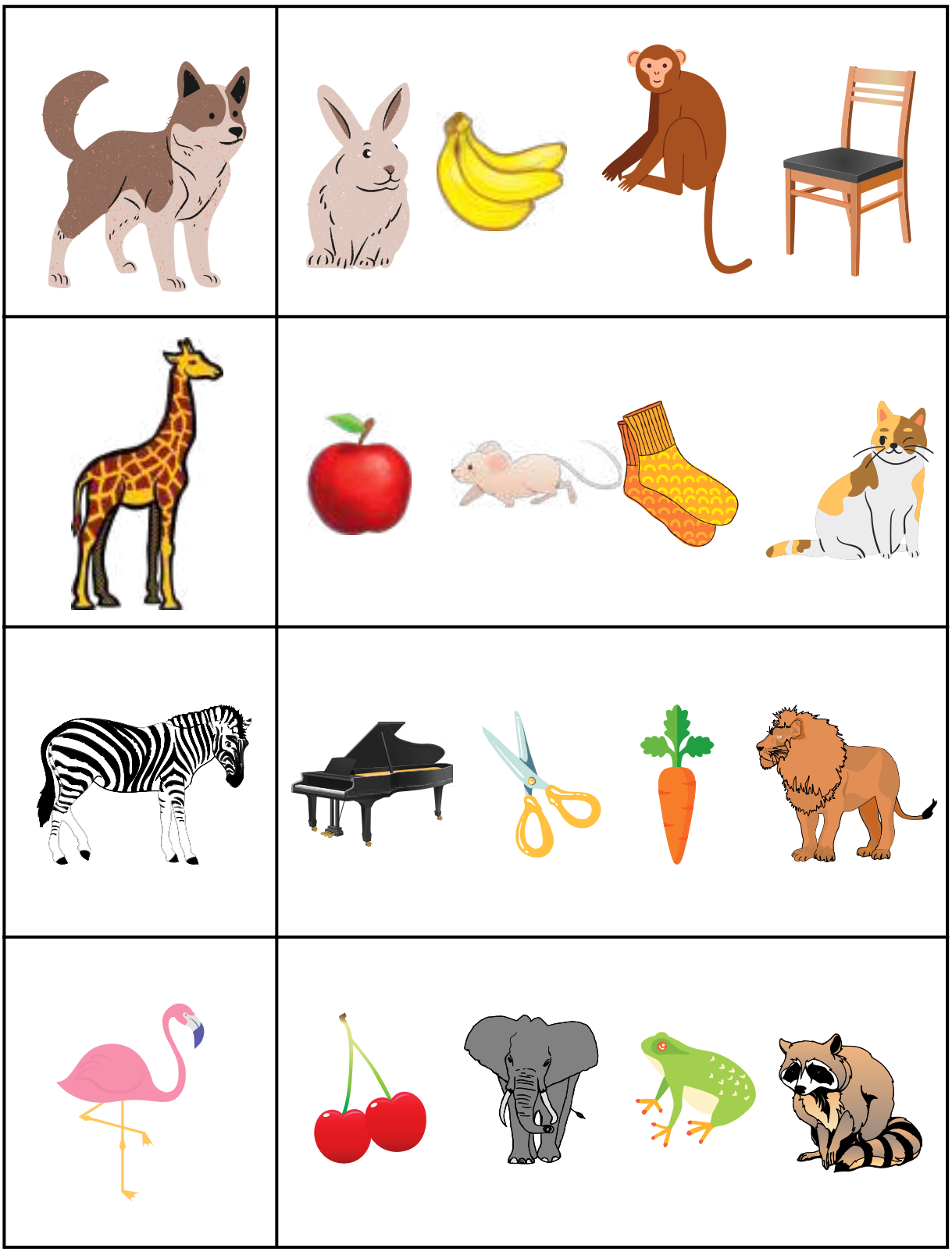

【言語】

まなびん

【なぞなぞ】

①

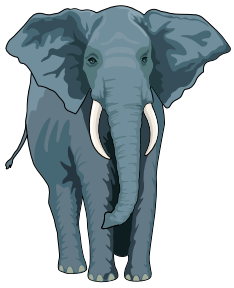
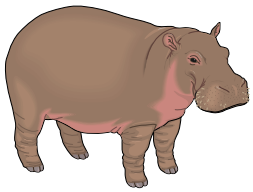
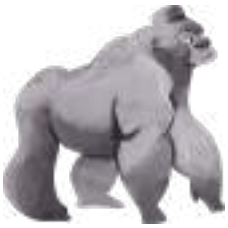
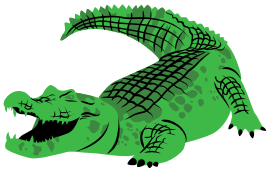

②

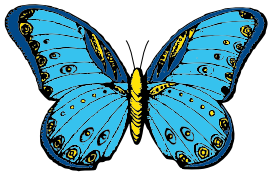
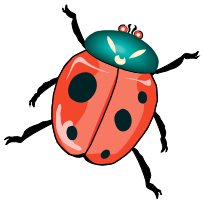
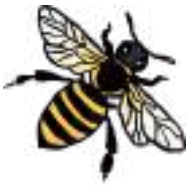
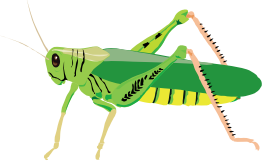

③

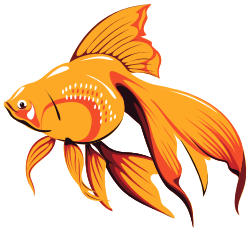
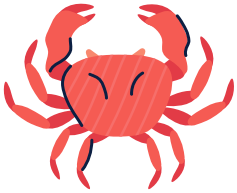
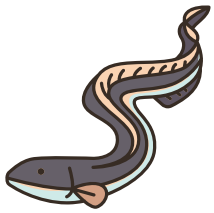
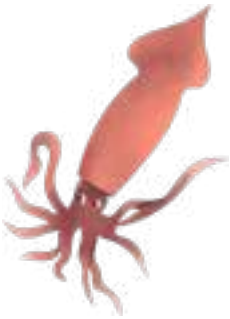

④

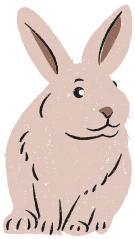
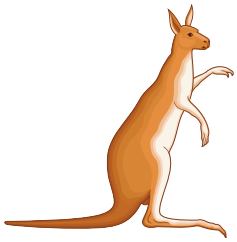
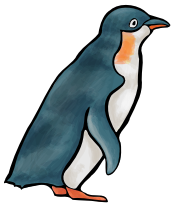
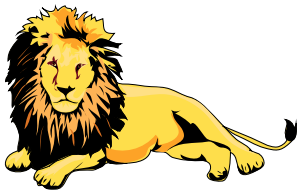

まなびん

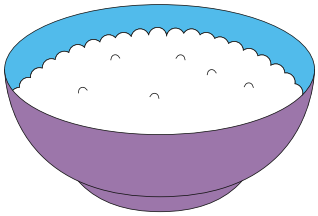

【常識２】

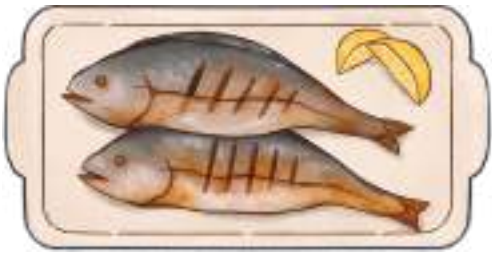

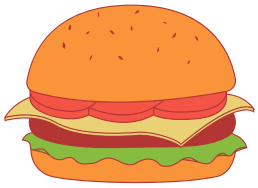

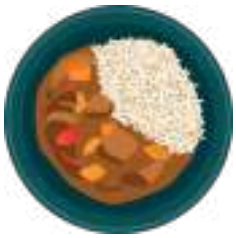

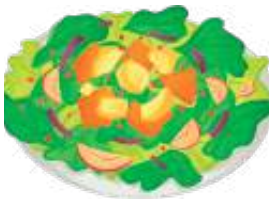

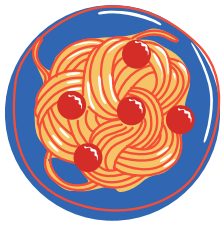

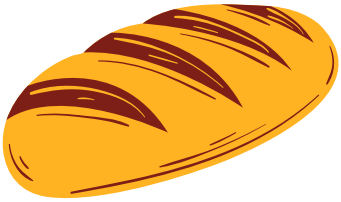

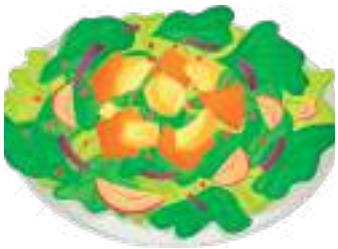

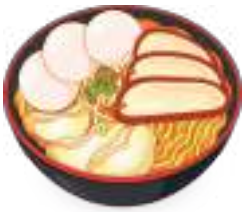

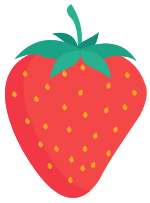

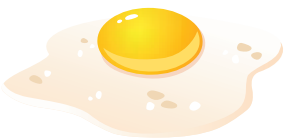

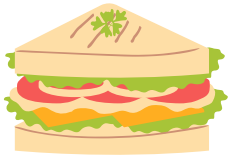

まなびん

【見る記憶】

記憶用

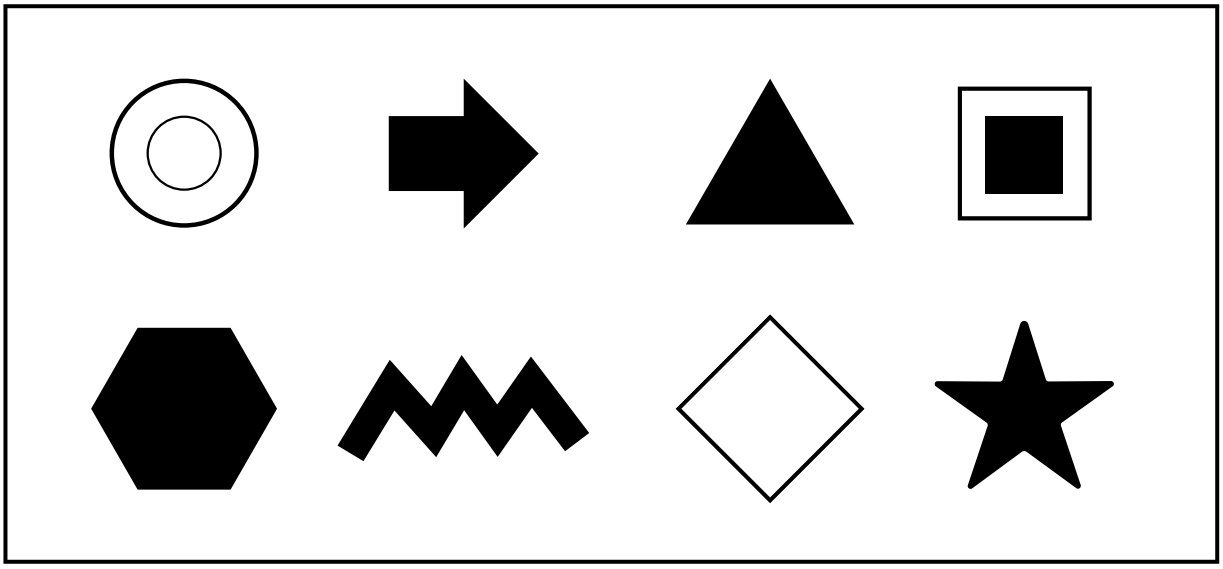

解答用

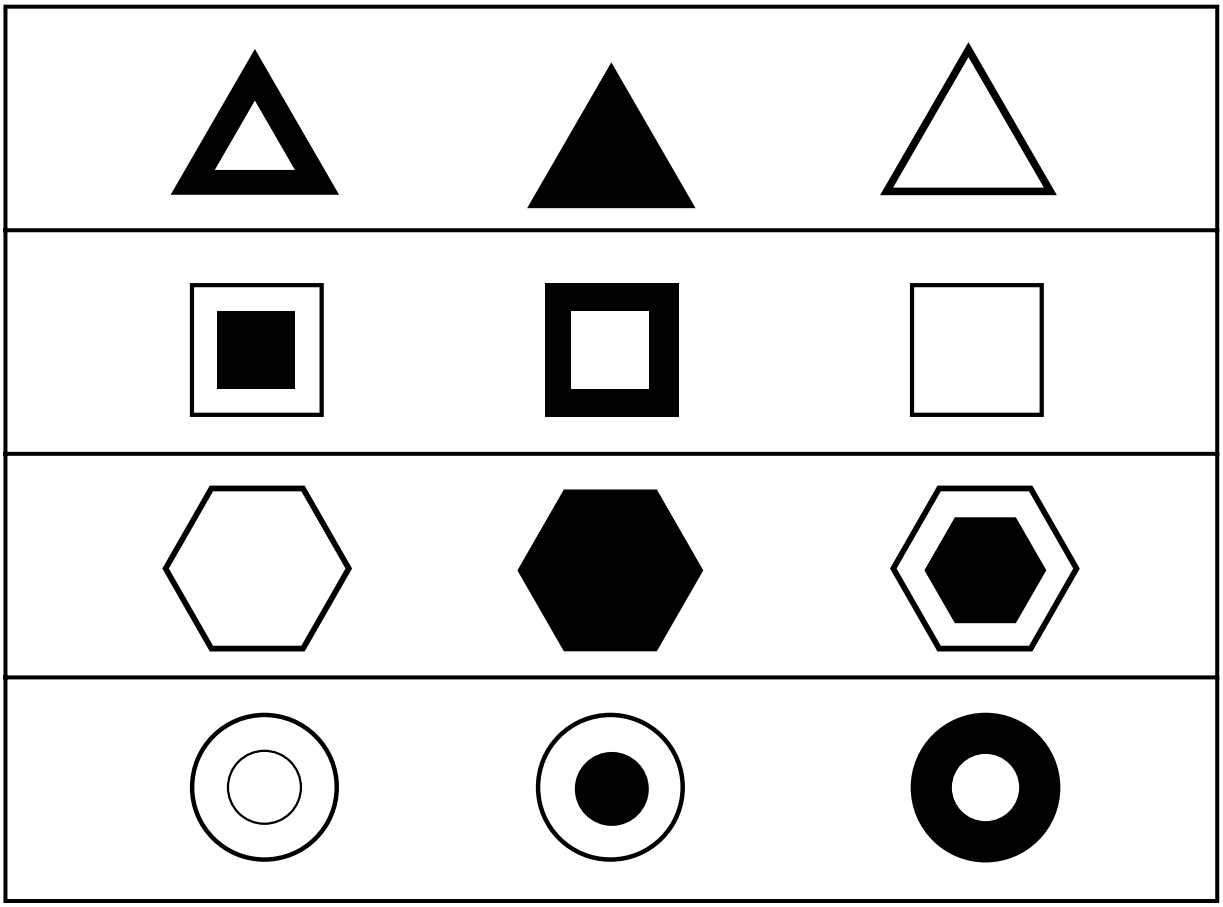

まなびん

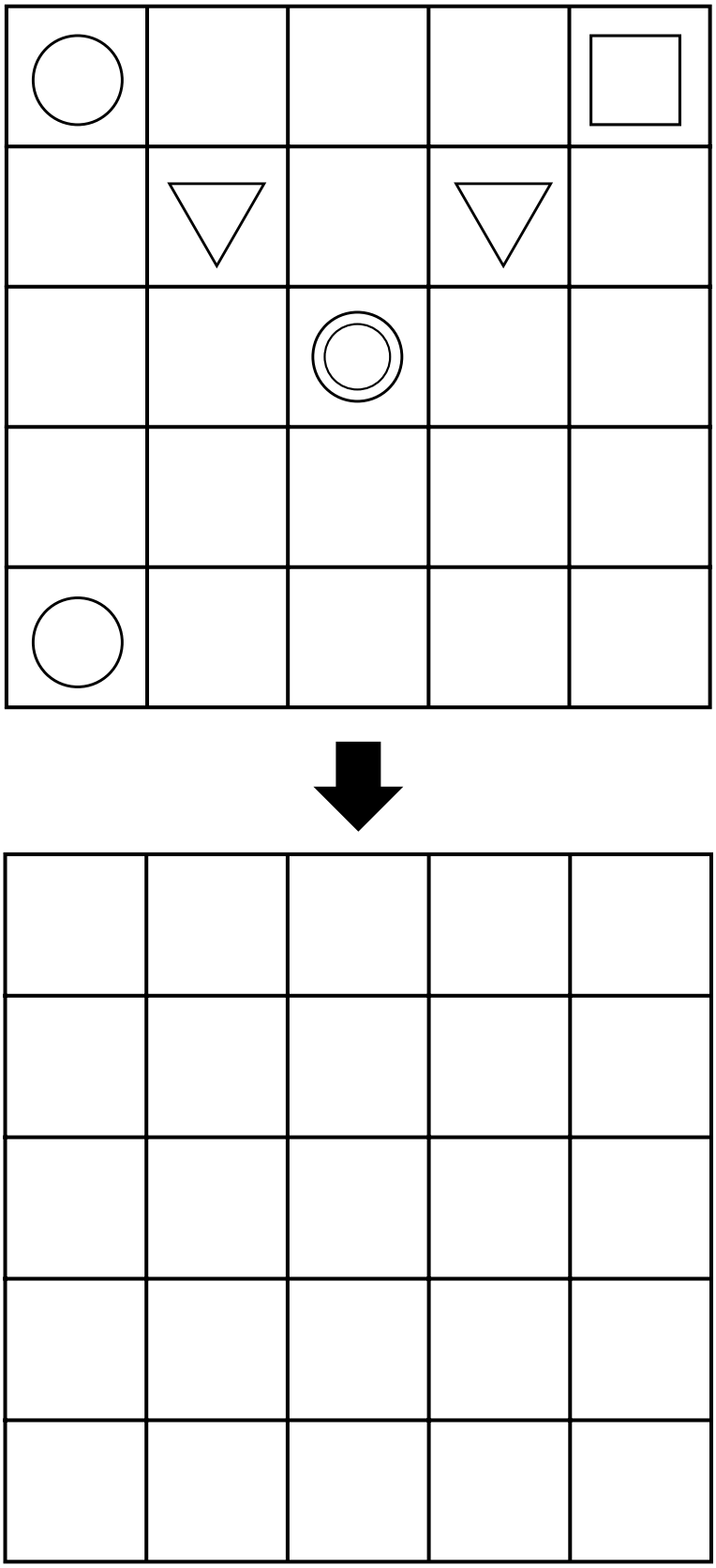

【模写】

まなびん

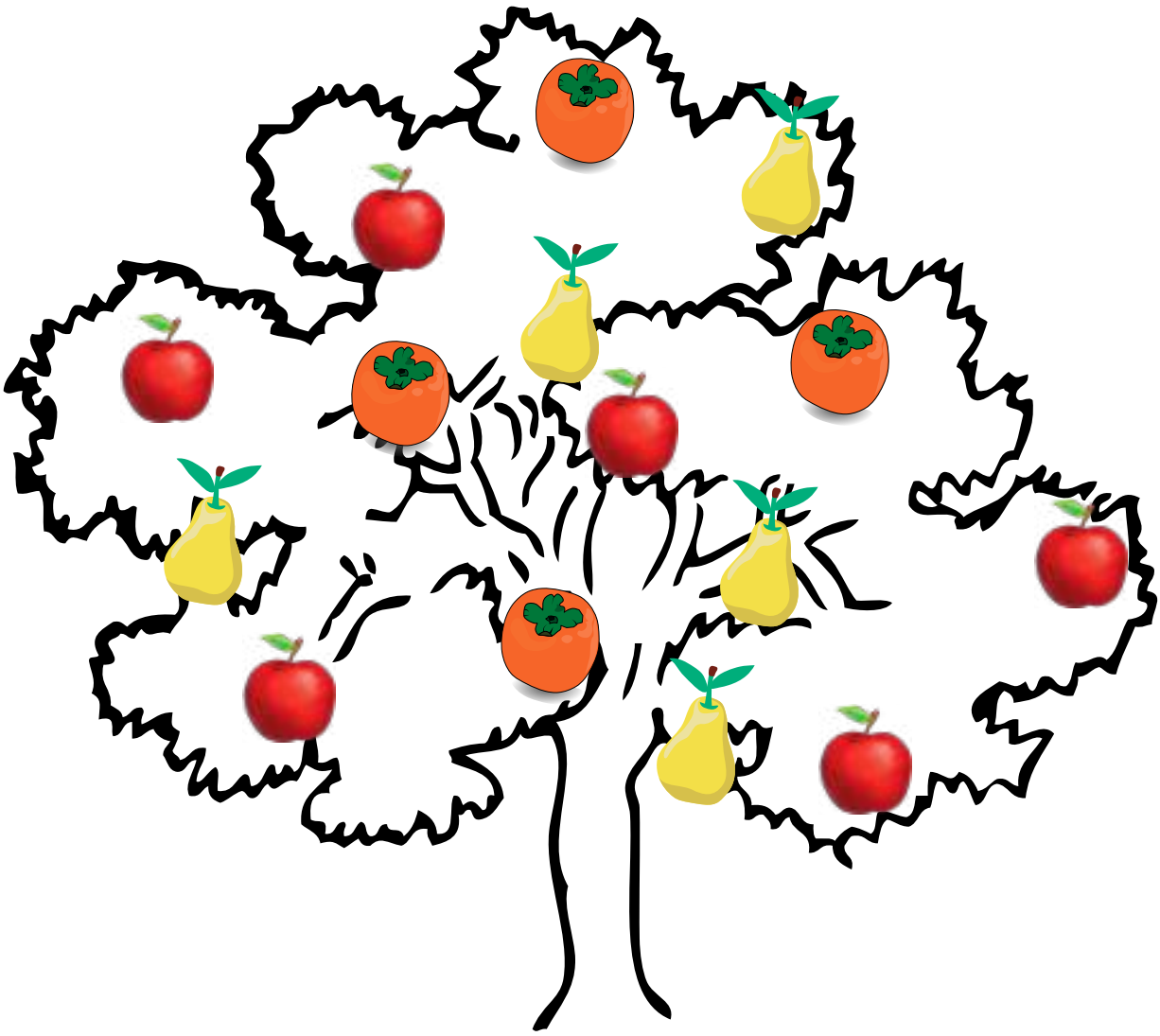

【数】

まなびん

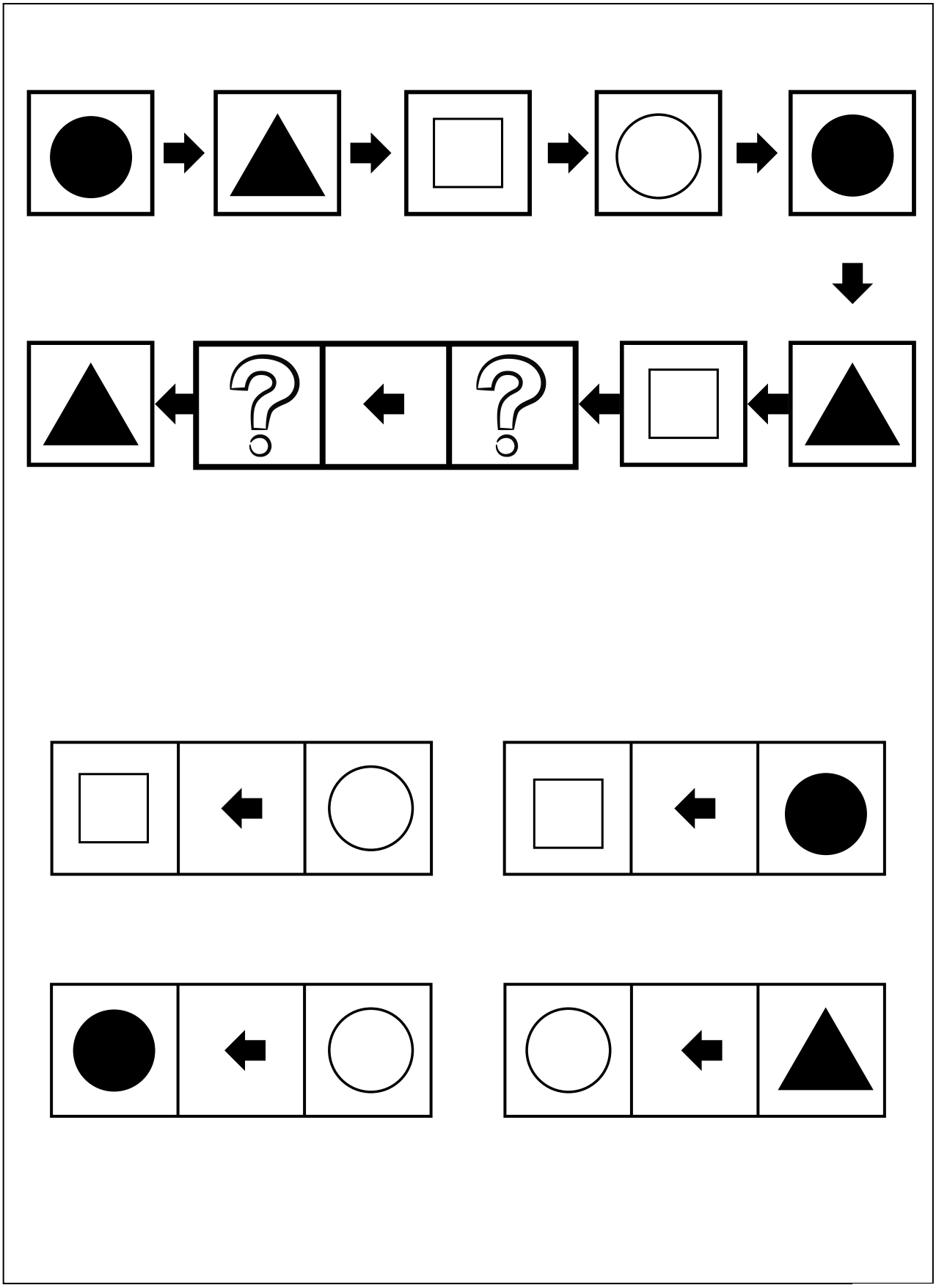

【系列】

まなびん

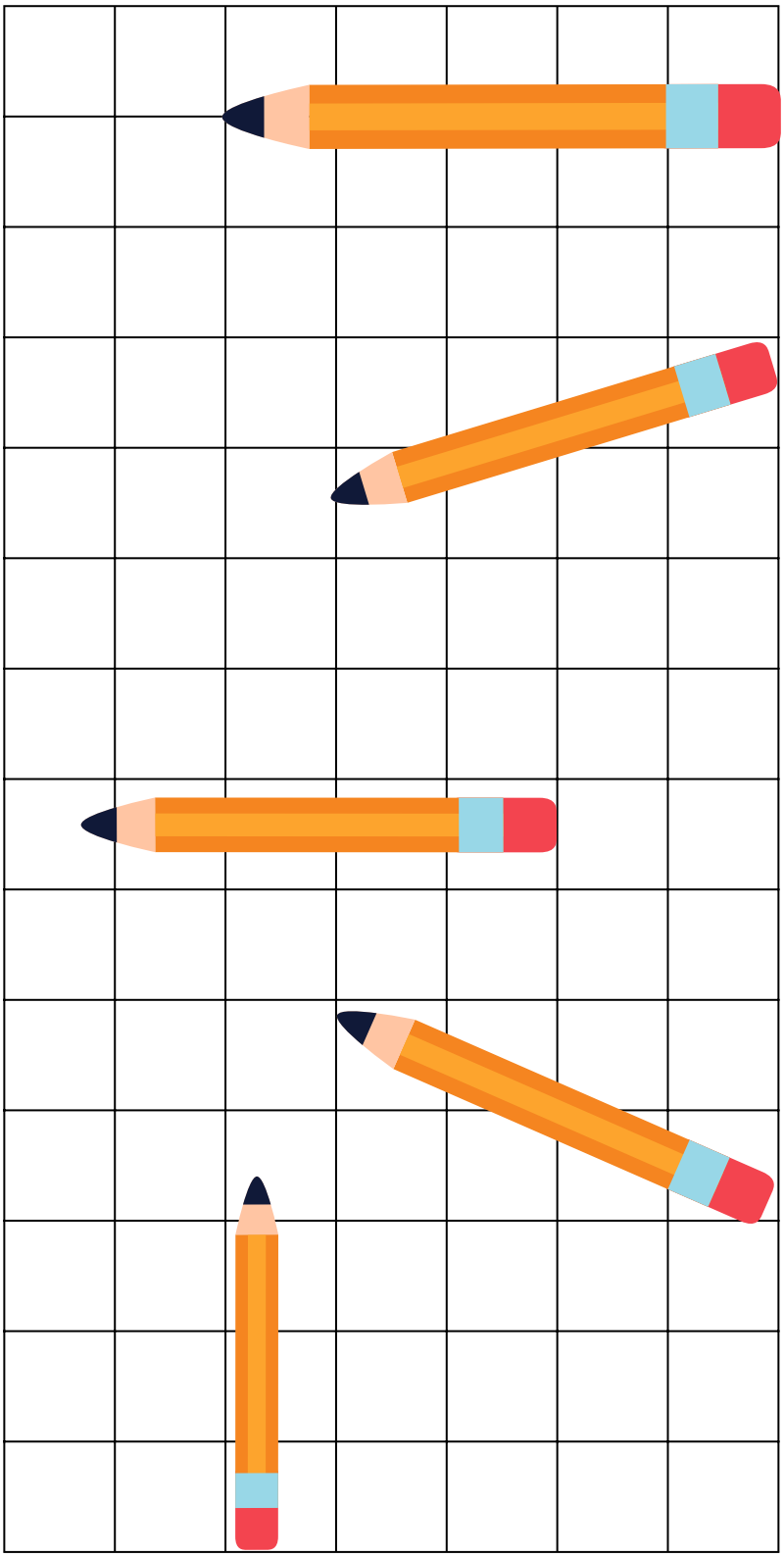

【長さ比べ】

まなびん

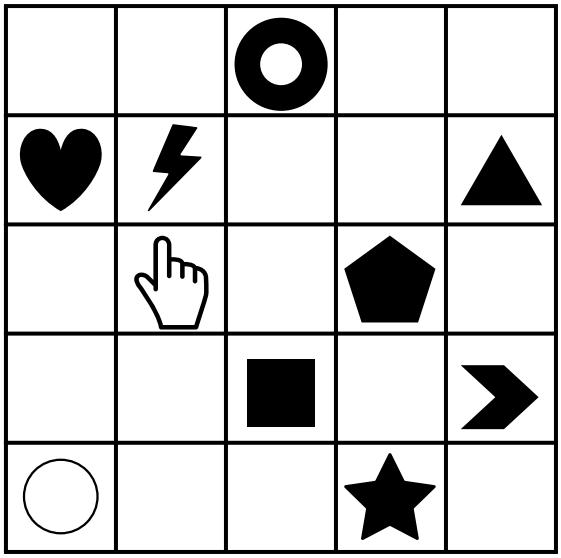

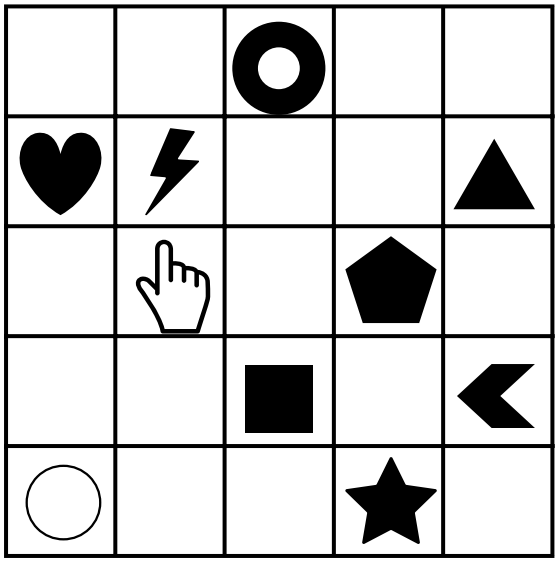

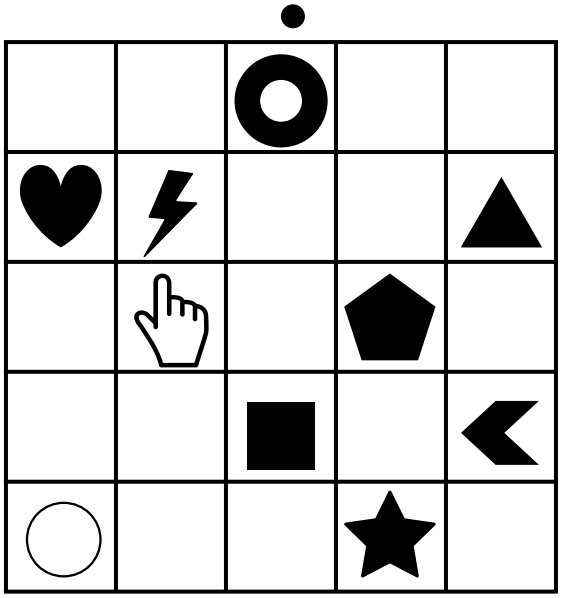

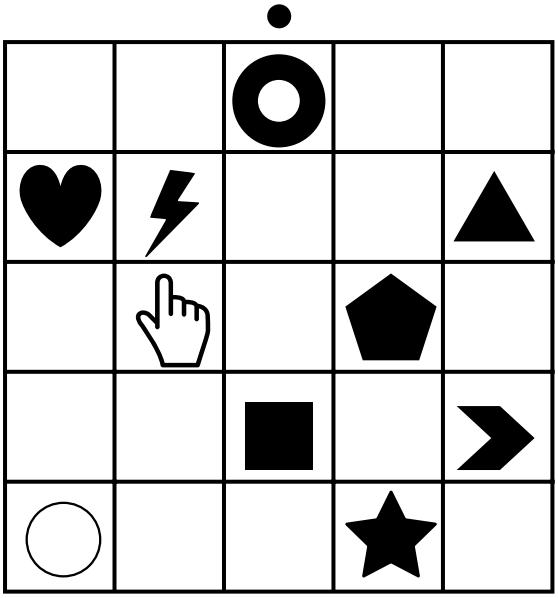

【同図形】

まなびん

【積木の数】

①

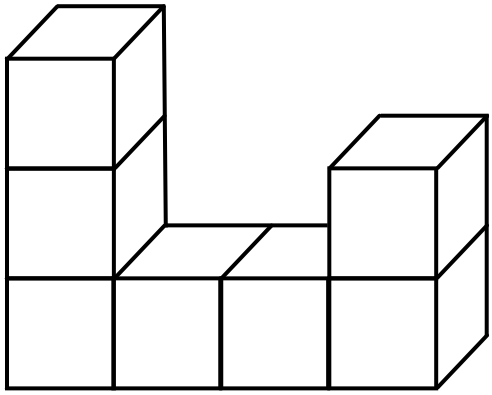

②

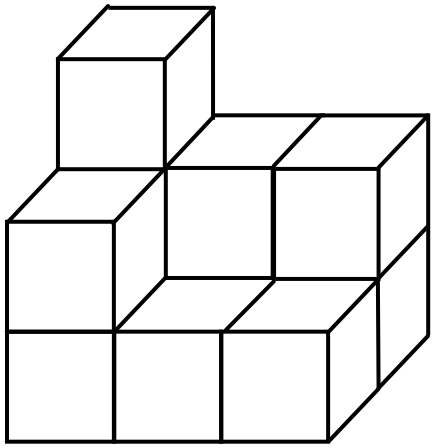

まなびん

【積木の数】

③

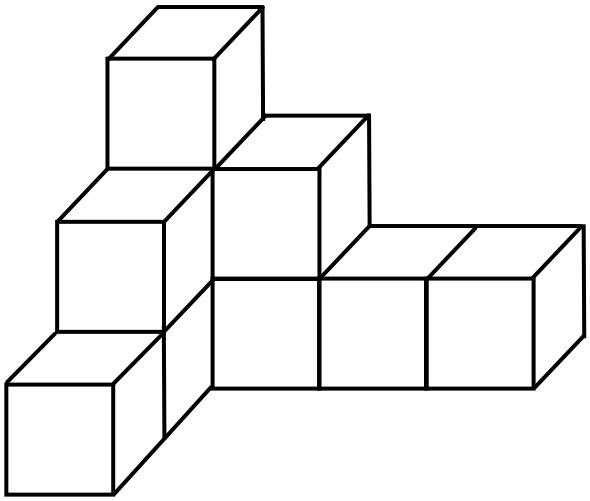

④

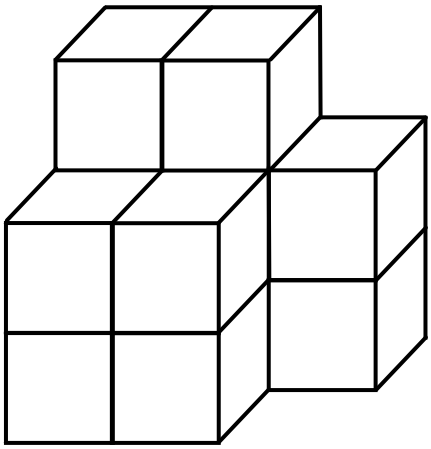

まなびん

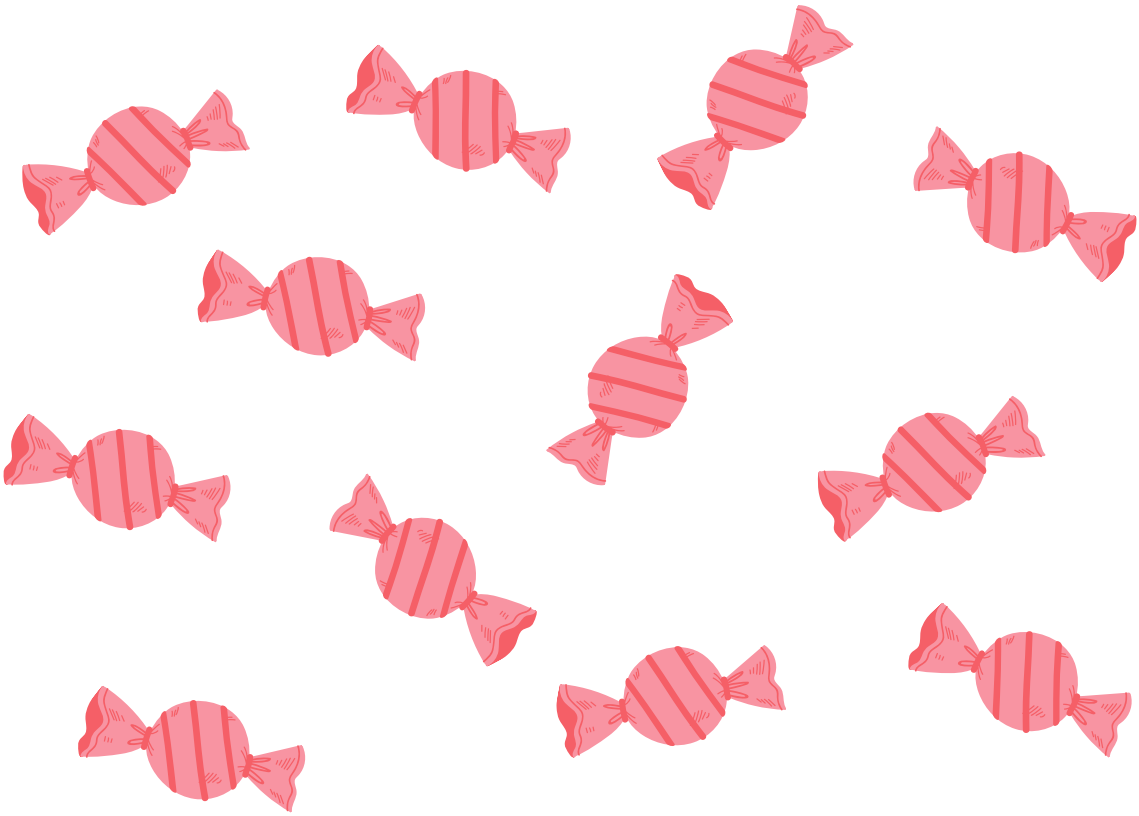

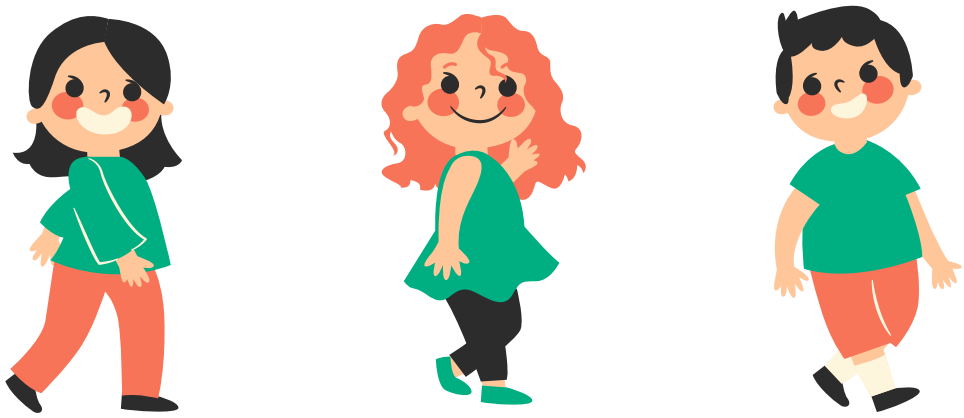

【分ける】

まなびん

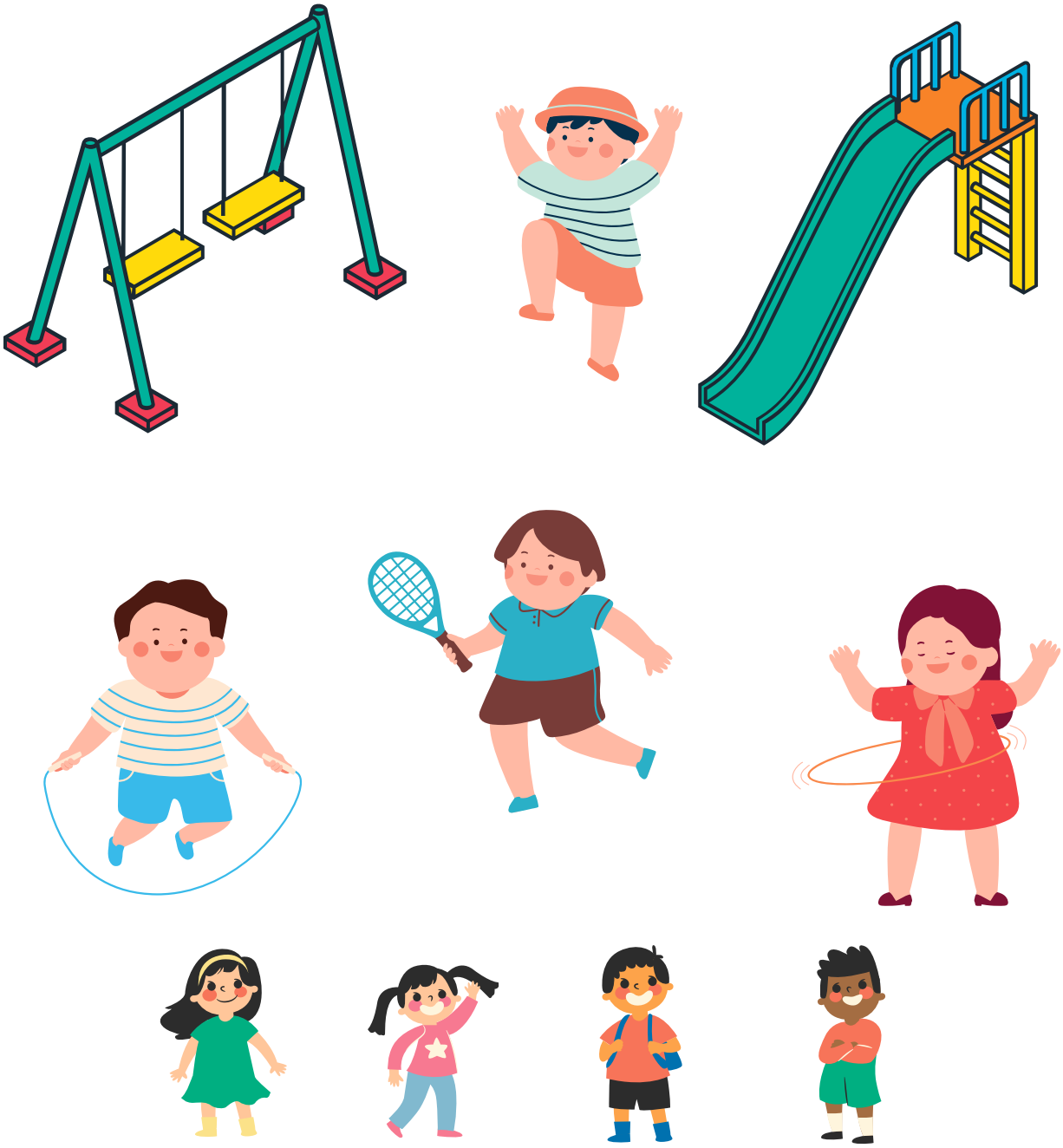

【増減】

まなびん

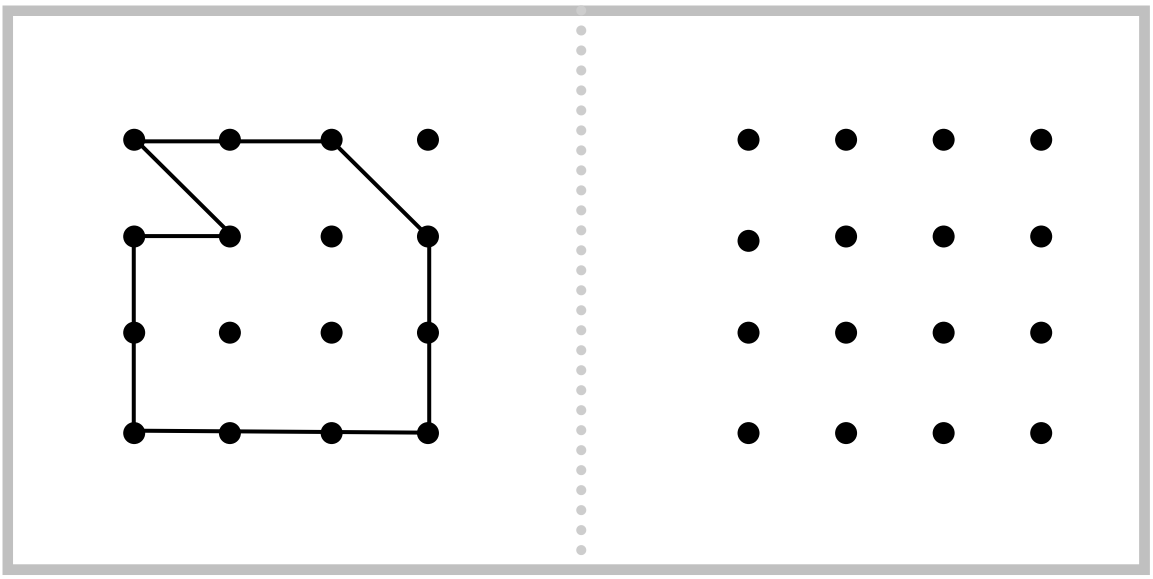

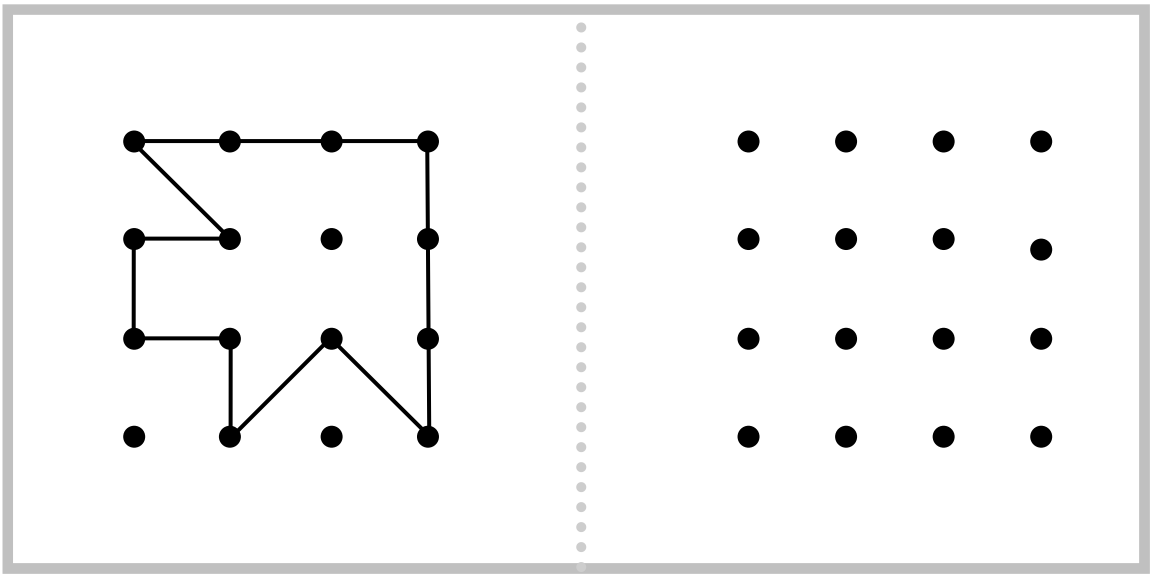

【鏡点図形】

まなびん

【図形合成】

例

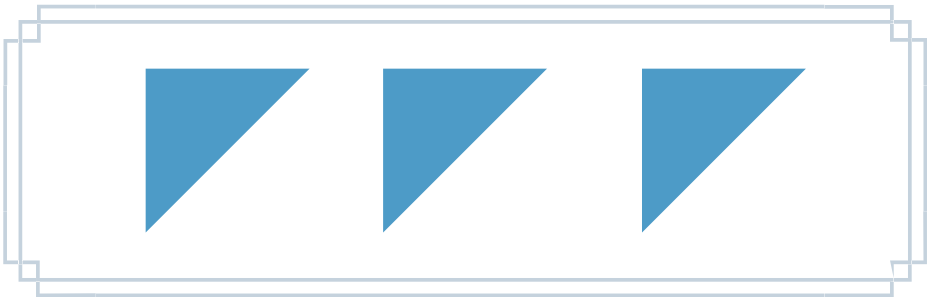

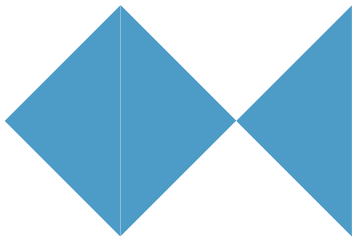

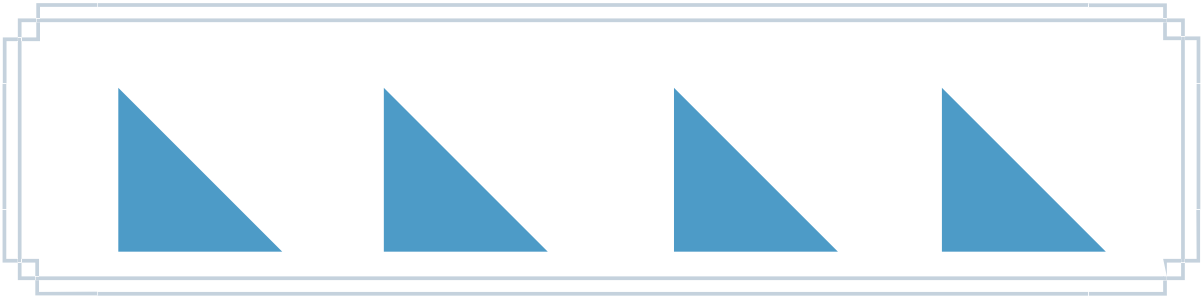

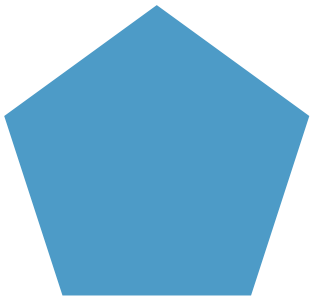

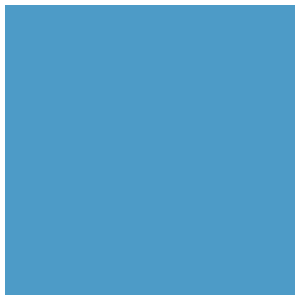

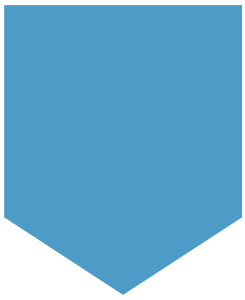

まなびん

ペーパーテスト

鉛筆を使います。
間違えた場合は、消しゴムで消します。
※ 訂正していると分かる場合には、×でもかまいません。

「ことば　せいかつ」

【季節】　同じ季節のものを選んで、上と真ん中、下の絵を線で結びましょう。

【常識１】　左の絵は、何を作れますか。〇をつけましょう。

【しりとり】　上から下の絵までしりとりでつながるとき、「？」に入れるとよいものを右の絵の中から選んで、〇をつけましょう。

【言語】　左の絵と、同じ音の数のものを右の絵の中から２つみつけて、〇をつけましょう。

【なぞなぞ】　ヒントを出すので、どんな生き物か〇をつけましょう。

①・足が４本あります。
・大きな耳をもっています。
・長い鼻をもっています。

②・羽根が生えています。
・花から花へ飛んで移動します。
・花の蜜を集めます。

③・海に住んでいます。
・骨はありません。
・スミをはきます。

④・ぴょんぴょんはねます。
・長い尻尾をもっています。
・おなかに袋があります。

【常識２】　上の２つの絵に、あと一つ何を選ぶとバランスの良い食事になりますか。〇をつけましょう。

「かず　かたち」

【見る記憶】　絵をよく見て覚えましょう。今見たものをそれぞれ選んで、〇をつけましょう。

【模写】　上の絵の見本通りに、下のマス目に同じ絵を書きましょう。

【数】　１番多い果物はどれでしょう。その果物の数だけ、四角に〇を書きましょう。

【系列】　絵が約束の通りの順番で並んでいます。
下の４つの中から「？」に入る順番に並んでいる絵をみつけて、〇をつけましょう。

【長さ比べ】　一番長い鉛筆はどれでしょう。右の四角に〇をつけましょう。

【同図形】　上と下の絵で、全く同じものを線でつなぎましょう。

【積木の数】　何個の積木があるか数えましょう。その数だけ〇を書きましょう。

【分ける】　子ども３人で１２個のあめを同じ数になるように分けます。１人は何個あめをもらえますか。
その数だけ〇を書きましょう。

【増減】　子どもが４人公園で遊んでいました。２人帰りましたが、後から４人やってきました。
今、公園には何人の子どもがいますか。その数だけ〇を書きましょう。

【鏡点図形】　点線で折ったとき左の形の絵がぴったり重なるように、右に書きましょう。

【図形合成】　上の三角を３つ使うと例のような形ができます。
では、三角を４つ使ってできる形はどれですか。下の四角に〇を書きましょう。

まなびん

【解答】

【季節】

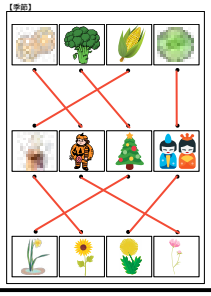

【常識１】

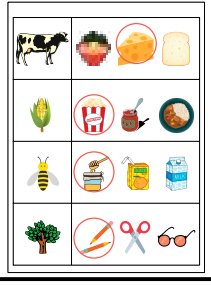

【しりとり】

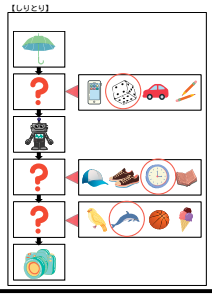

【言語】

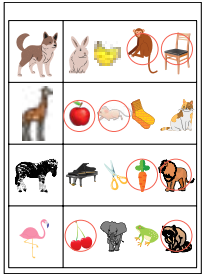

【なぞなぞ】

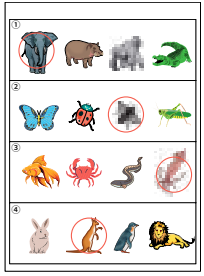

【常識２】

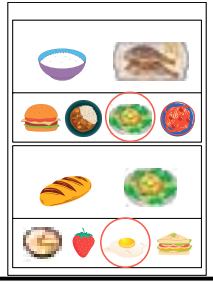

【見る記憶】

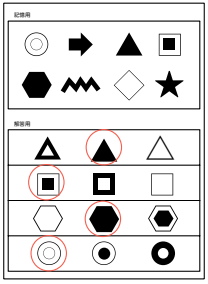

【模写】

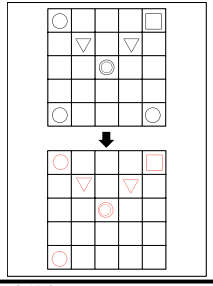

【数】

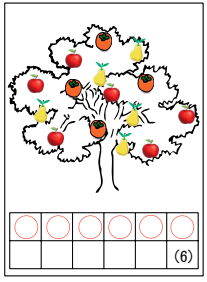

【系列】

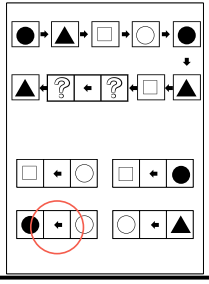

【長さ比べ】

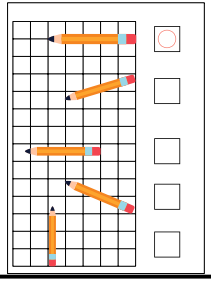

【同図形】

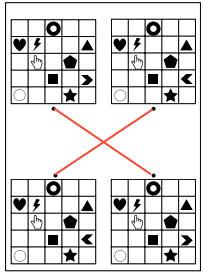

【積木の数】

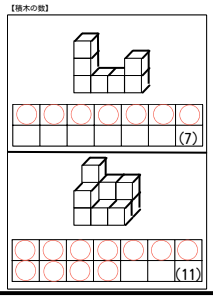

【積木の数】

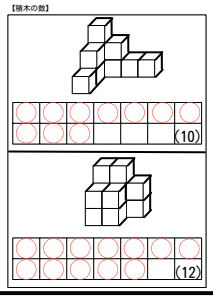

【分ける】

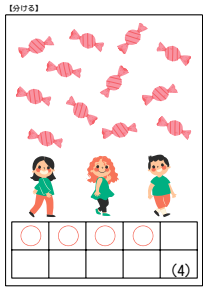

【増減】

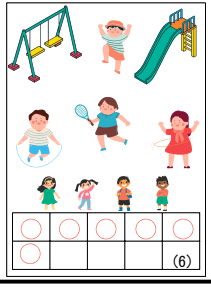

【線点図形】

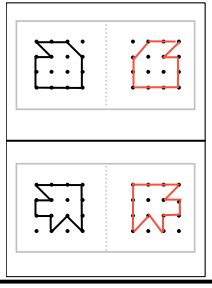

【図形合成】

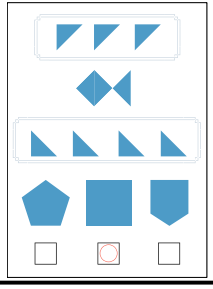

まなびん