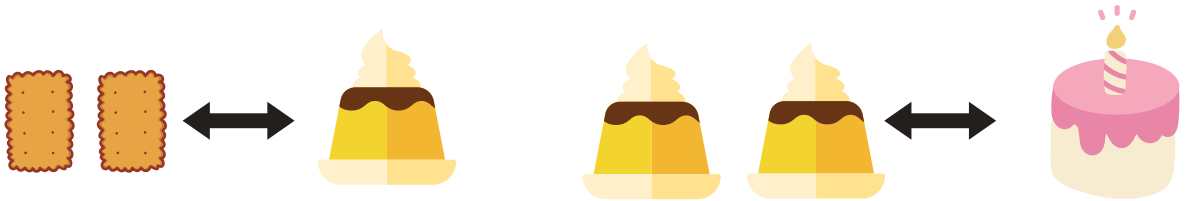

① 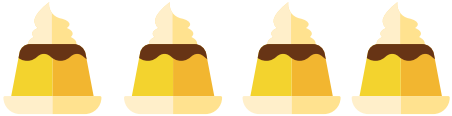	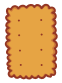
② 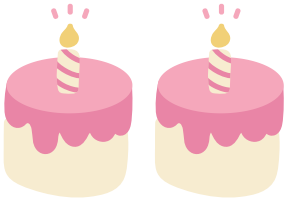	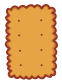
③ 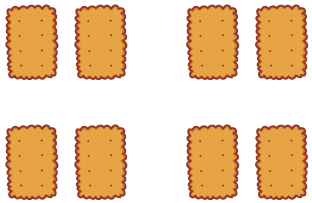	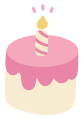

クッキー2枚とプリン1個を交換できます。プリン2個とケーキ1個を交換できます。
①〜③をもらうには、□の左上のおかしがいくつ必要でしょうか。〇で書きましょう。

まなびん