①

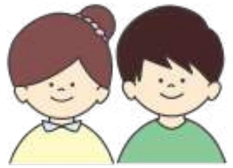

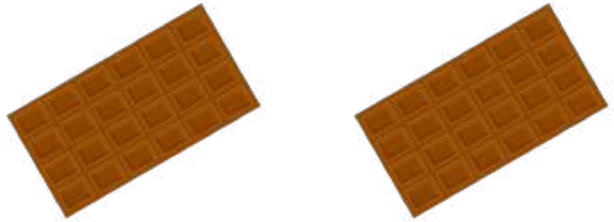

②

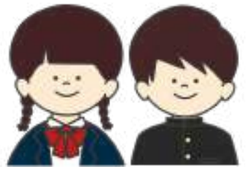

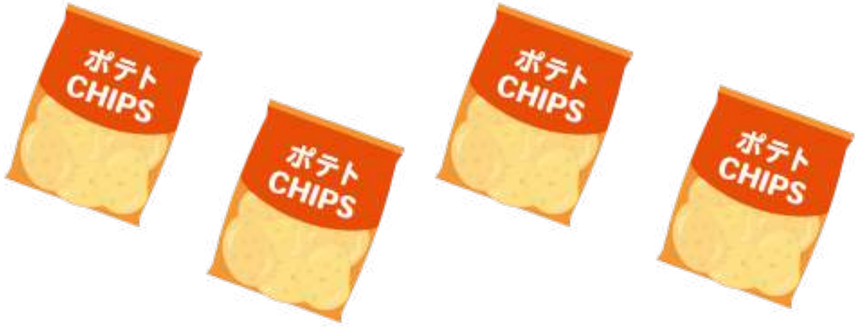

③

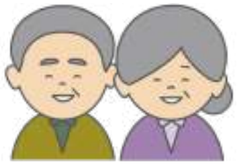

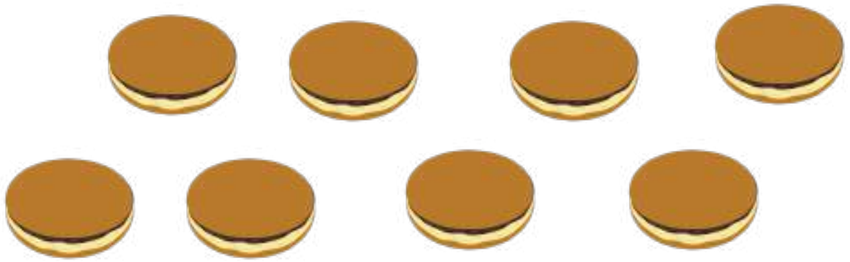

①〜③のそれぞれ左側にいる人でお菓子をそれぞれ同じ数になるように分けます。
ひとり分はいくつになるかその数だけ丸を四角の中に書きましょう。

まなびん

①

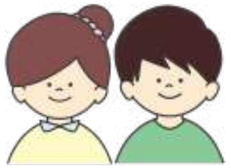

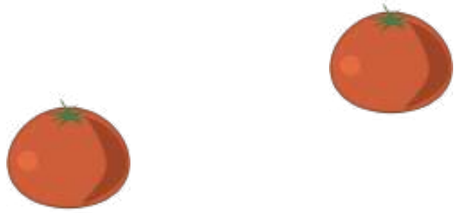

②

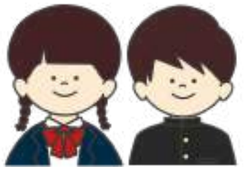

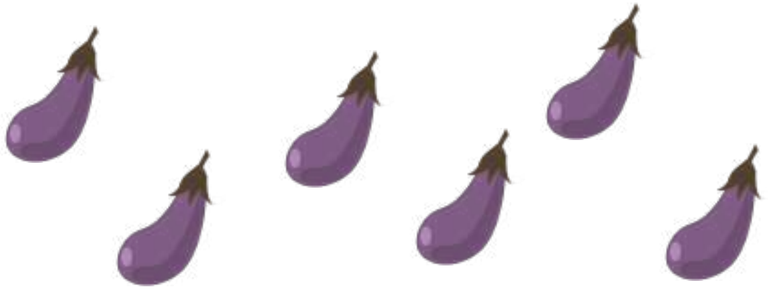

③

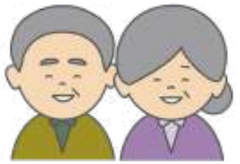

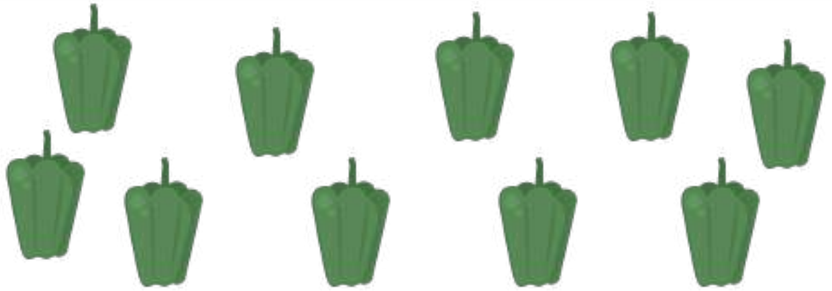

①～③のそれぞれ左側にいる人で野菜をそれぞれ同じ数になるように分けます。
ひとり分はいくつになるかその数だけ丸を四角の中に書きましょう。

まなびん

①

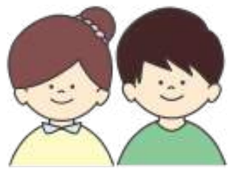

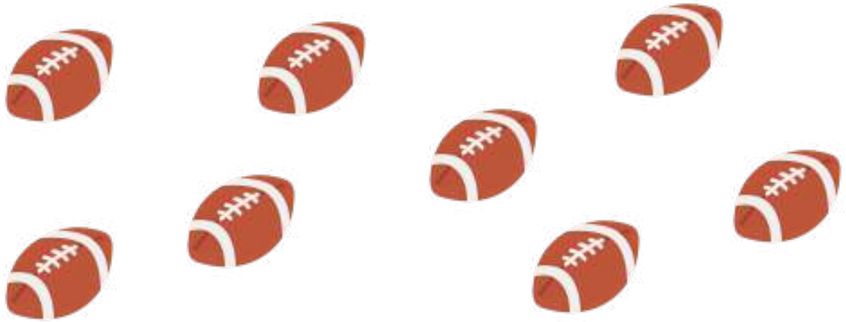

②

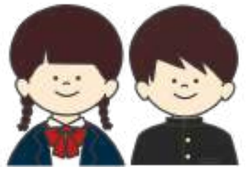

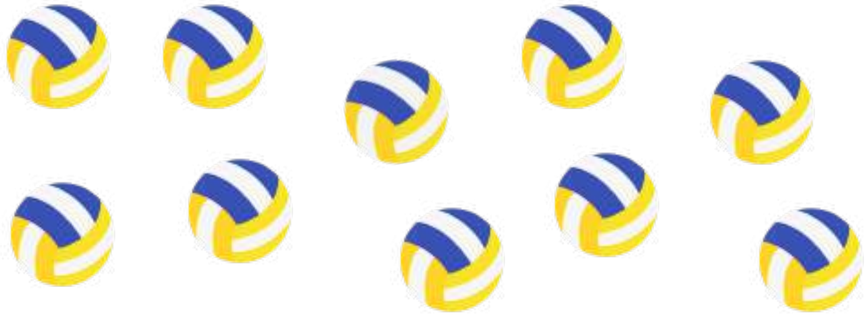

③

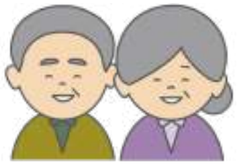

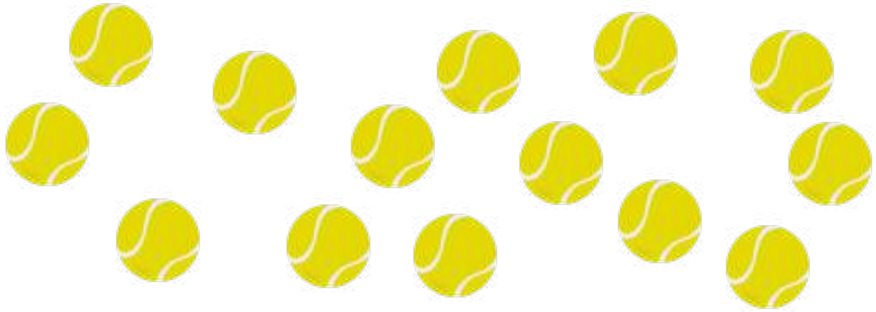

①

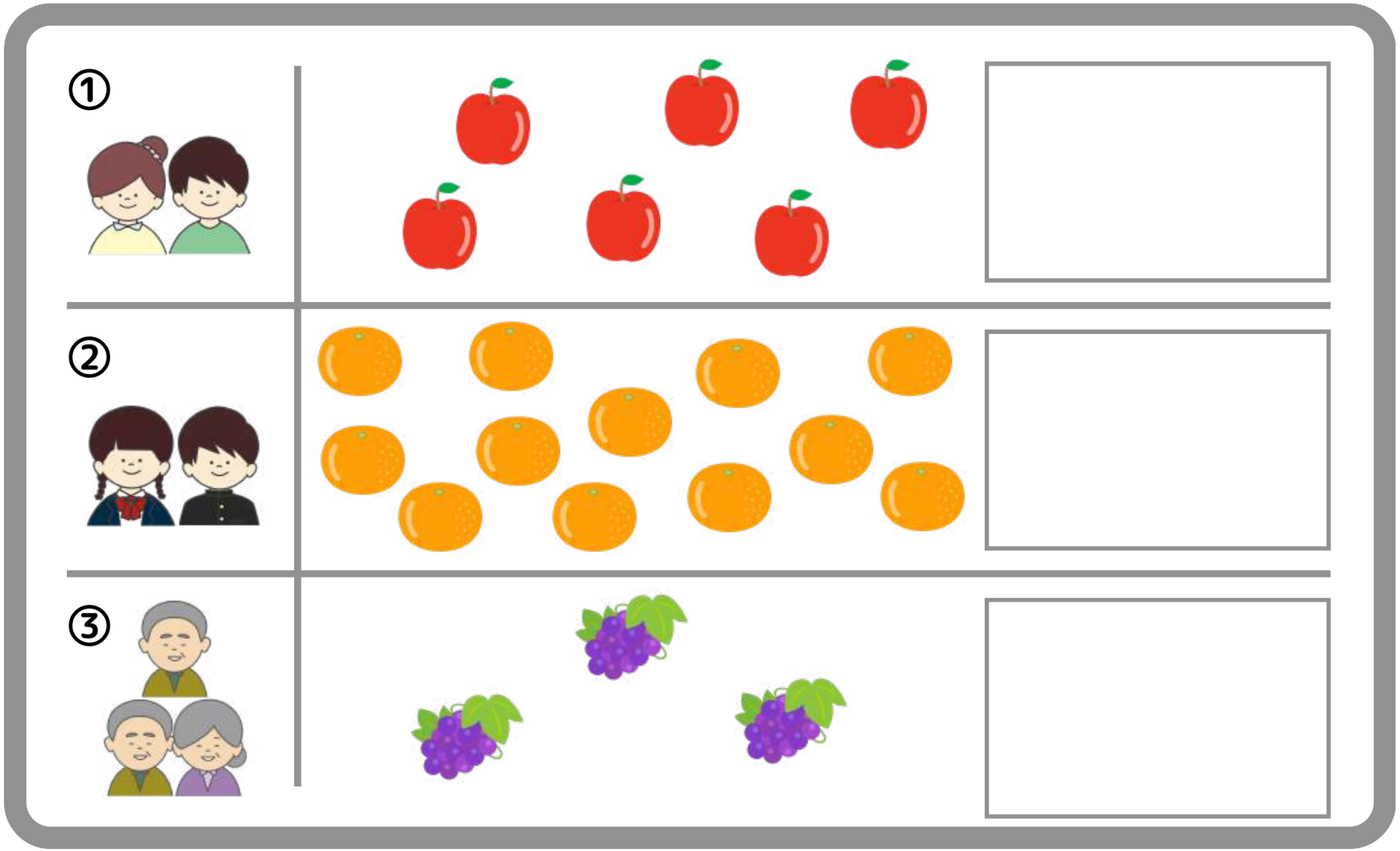

～③のそれぞれ左側にいる人でボールをそれぞれ同じ数になるように分けます。
ひとり分はいくつになるかその数だけ丸を四角の中に書きましょう。

まなびん

①〜③のそれぞれ左側にいる人で果物をそれぞれ同じ数になるように分けます。
ひとり分はいくつになるかその数だけ丸を四角の中に書きましょう。

まなびん

①

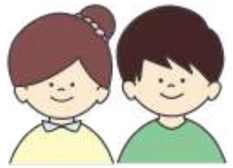

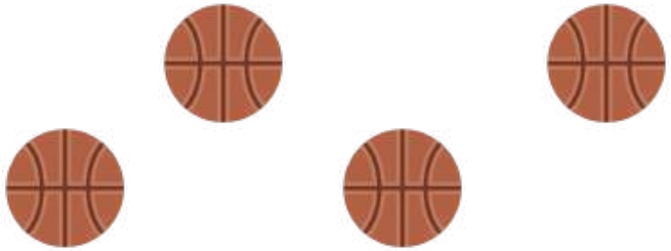

②

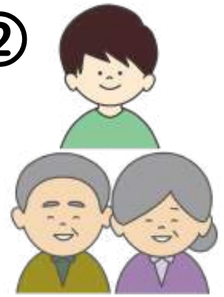

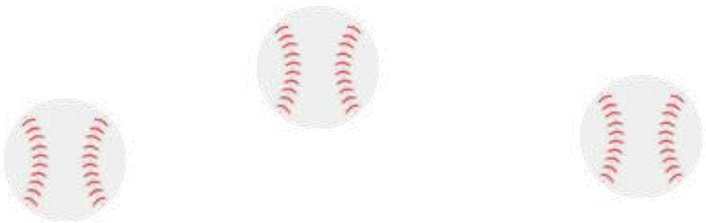

③

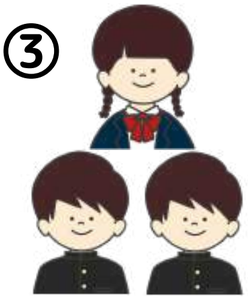

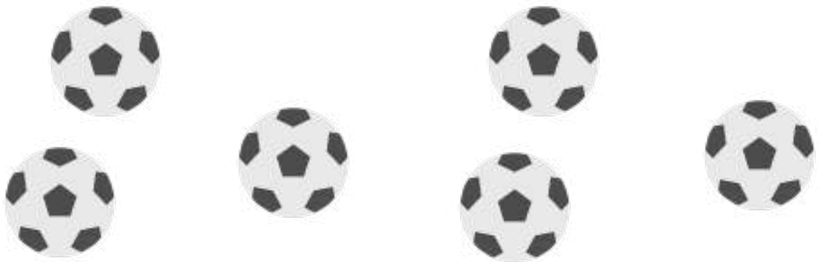

①

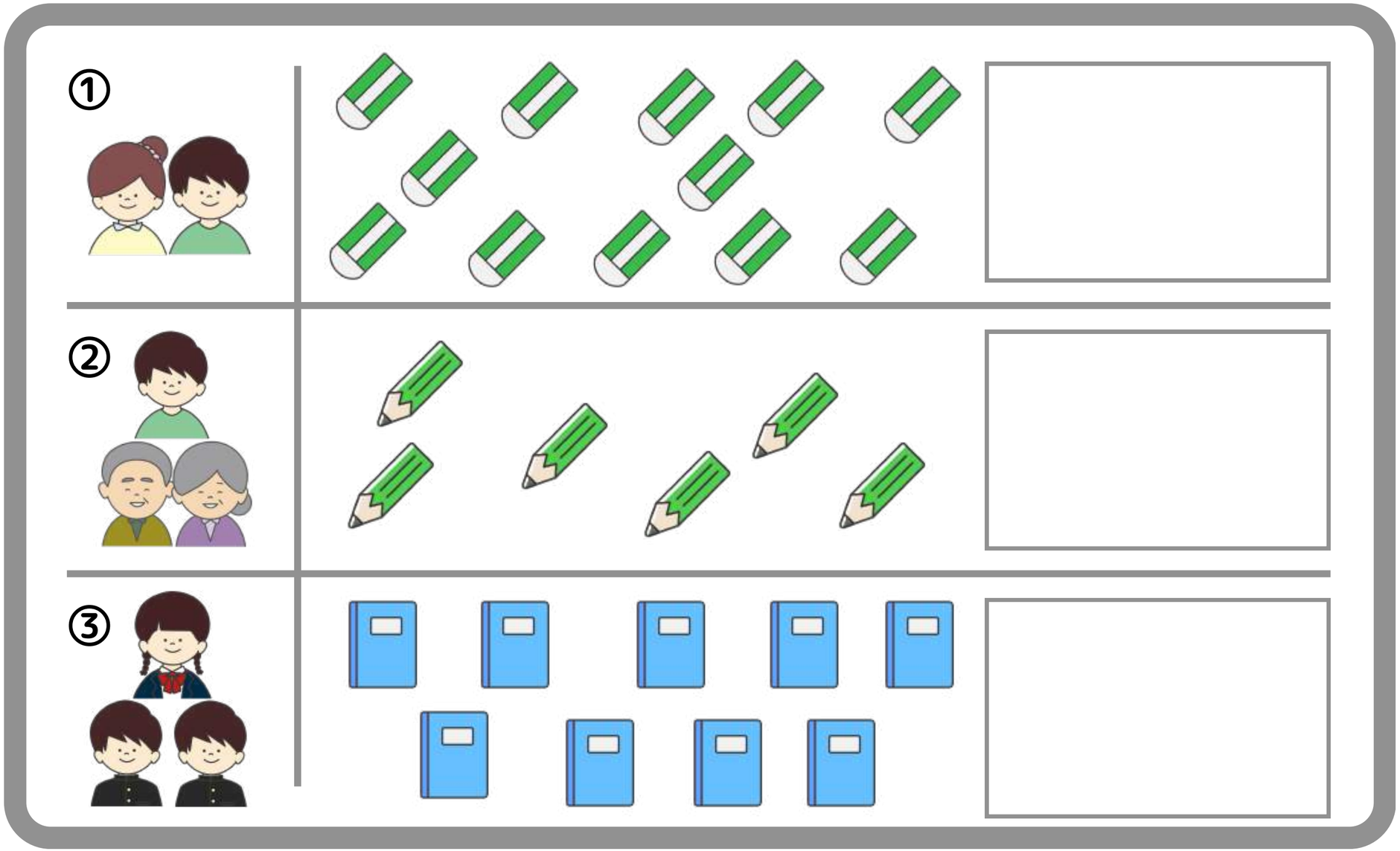

～③のそれぞれ左側にいる人でボールをそれぞれ同じ数になるように分けます。
ひとり分はいくつになるかその数だけ丸を四角の中に書きましょう。

まなびん

①〜③のそれぞれ左側にいる人で文房具をそれぞれ同じ数になるように分けます。
ひとり分はいくつになるかその数だけ丸を四角の中に書きましょう。

まなびん

①

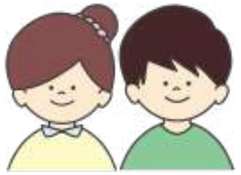

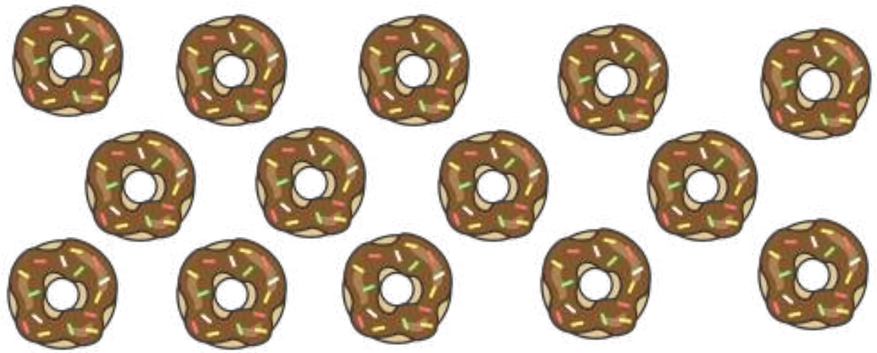

②

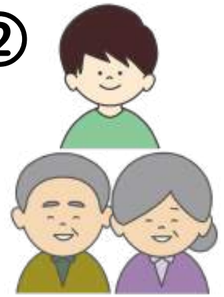

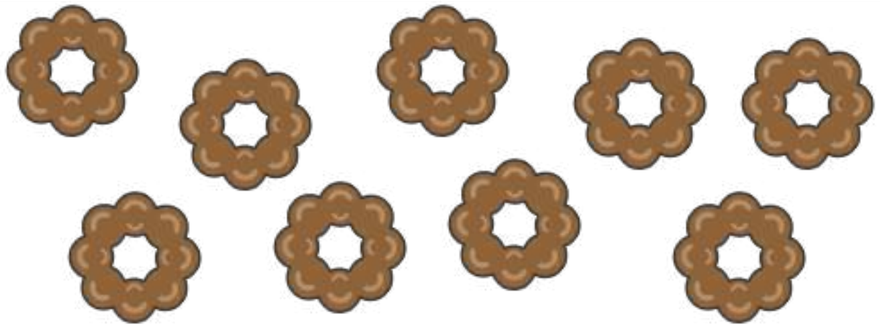

③

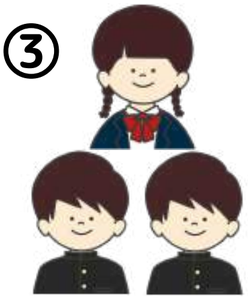

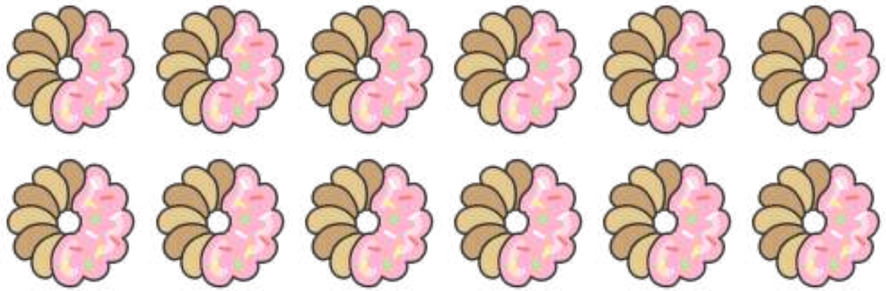

①

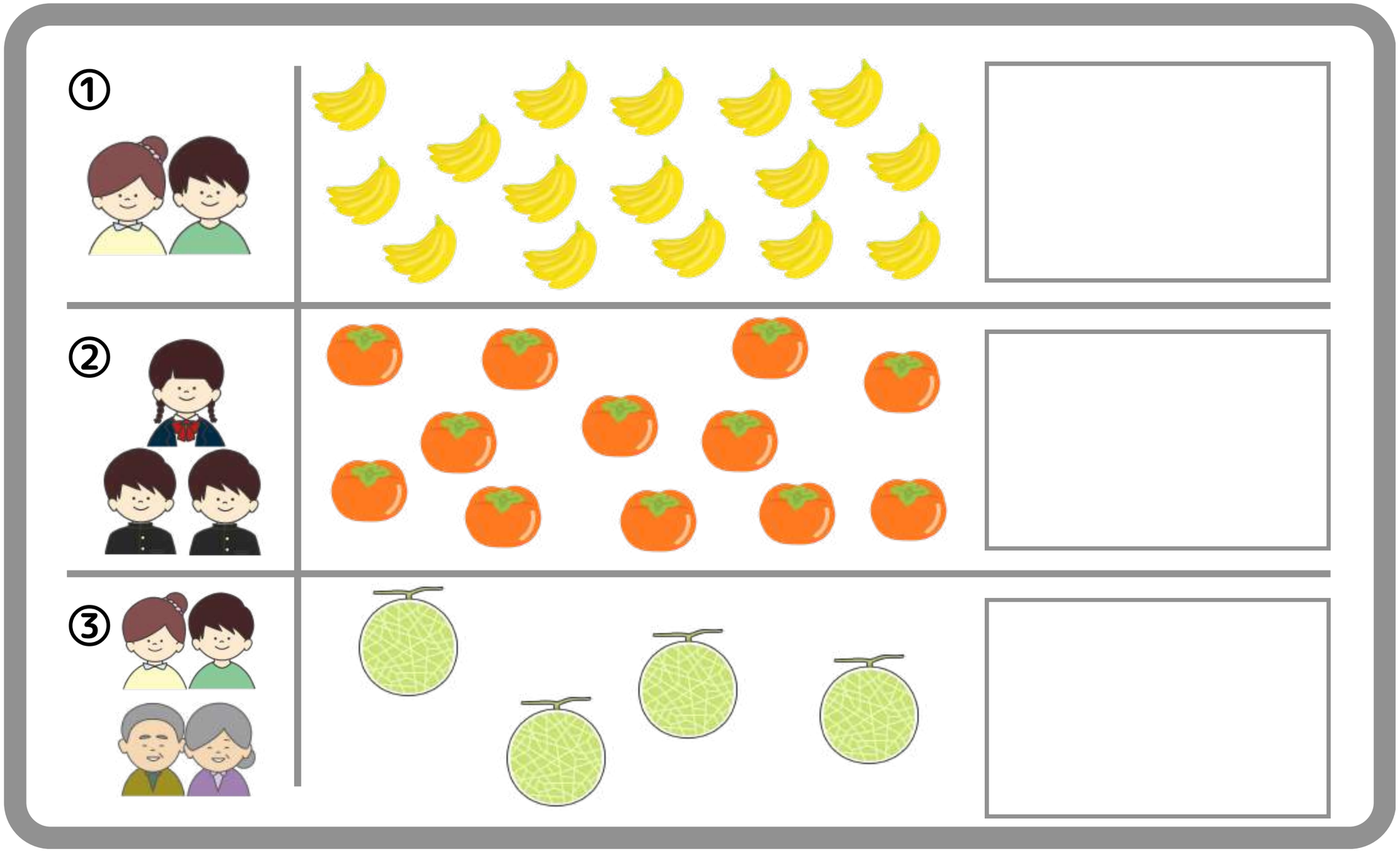

〜③のそれぞれ左側にいる人でドーナツをそれぞれ同じ数になるように分けます。
ひとり分はいくつになるかその数だけ丸を四角の中に書きましょう。

まなびん

①

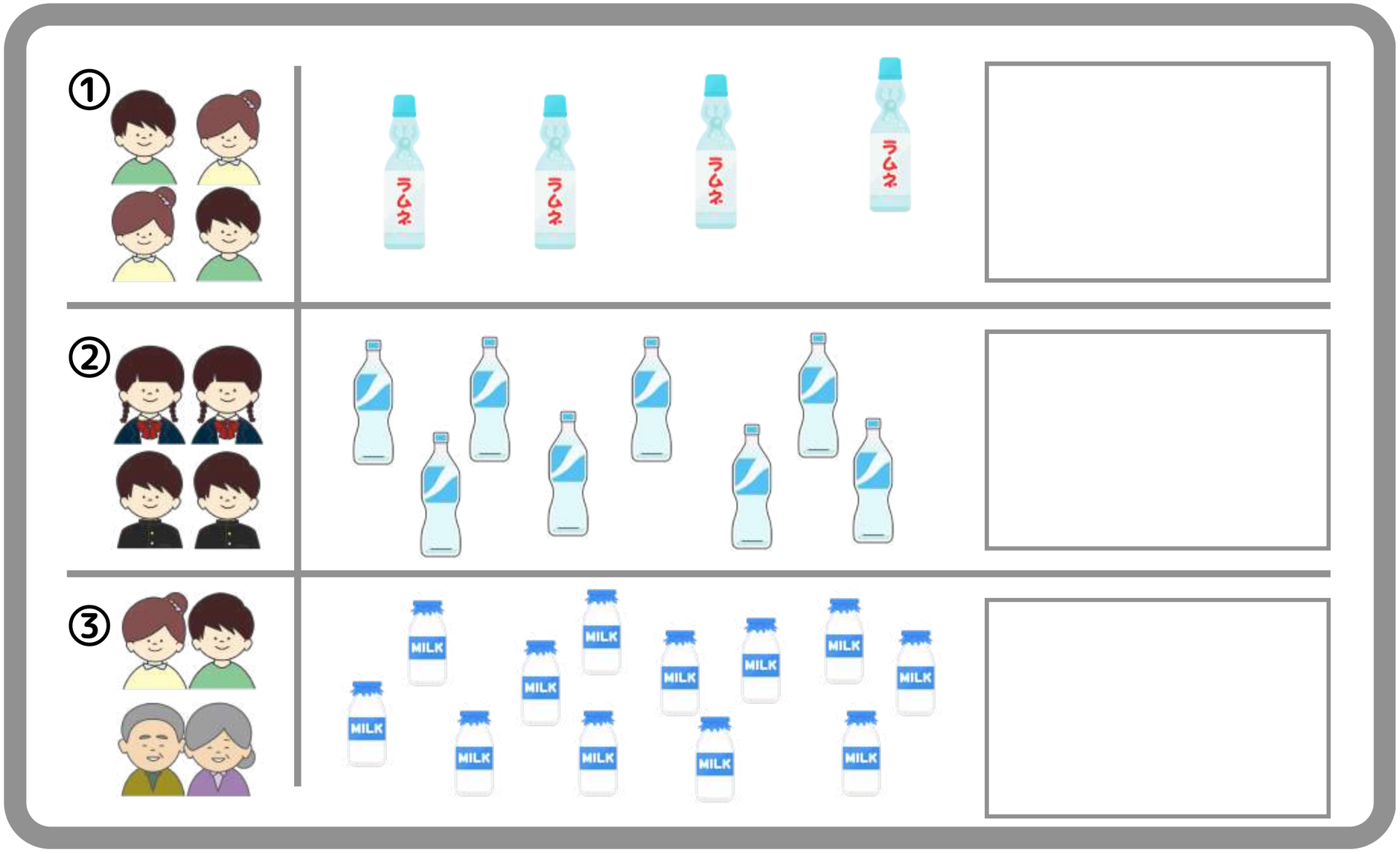

〜③のそれぞれ左側にいる人で果物をそれぞれ同じ数になるように分けます。
ひとり分はいくつになるかその数だけ丸を四角の中に書きましょう。

まなびん

①

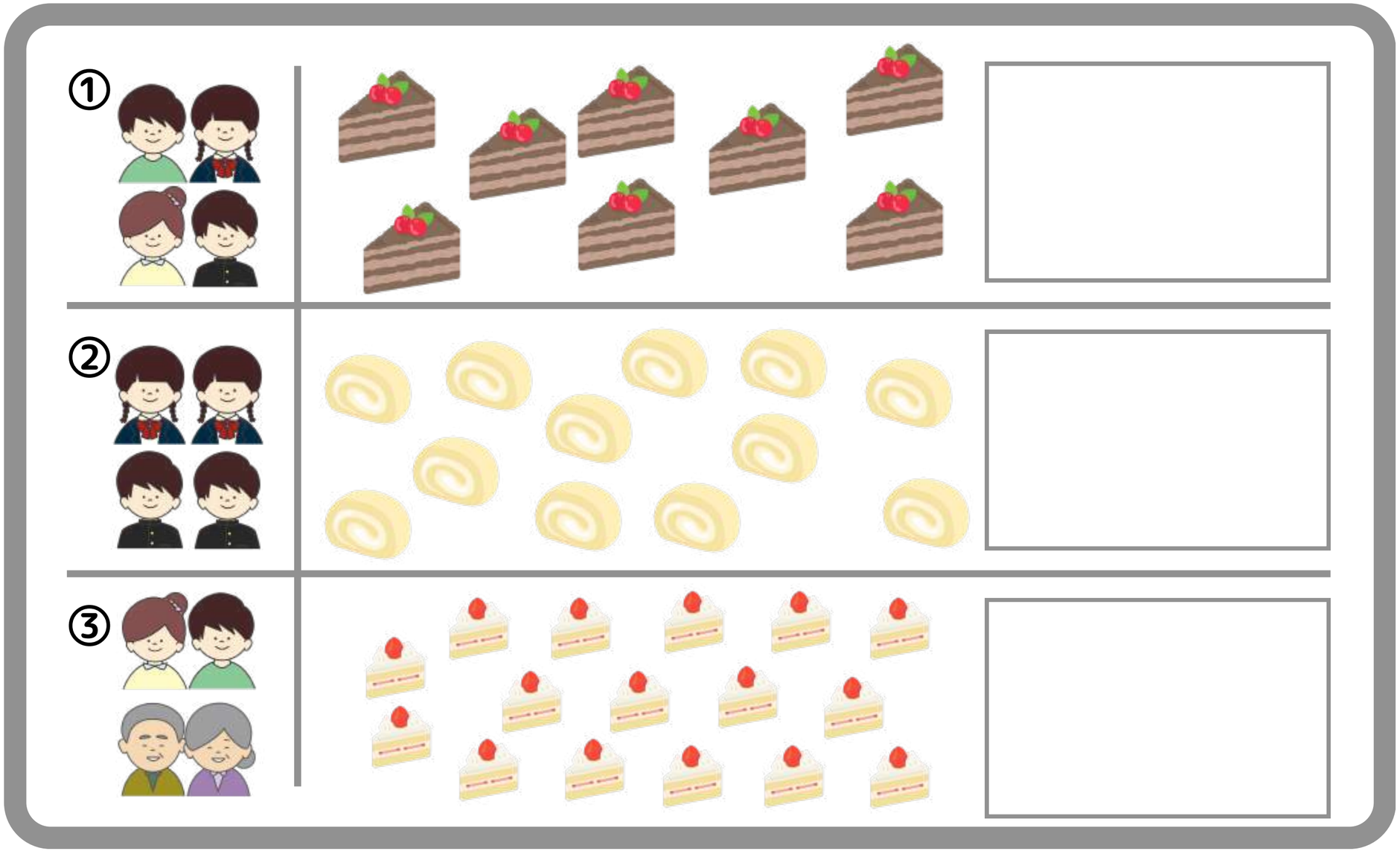

～③のそれぞれ左側にいる人で飲み物をそれぞれ同じ数になるように分けます。
ひとり分はいくつになるかその数だけ丸を四角の中に書きましょう。

まなびん

①〜③のそれぞれ左側にいる人でケーキをそれぞれ同じ数になるように分けます。
ひとり分はいくつになるかその数だけ丸を四角の中に書きましょう。

まなびん